Nombre _____

Fecha _____

KOILON

Las notas en clave de sol 2

1

Escribe los nombres de las notas donde falten.

a

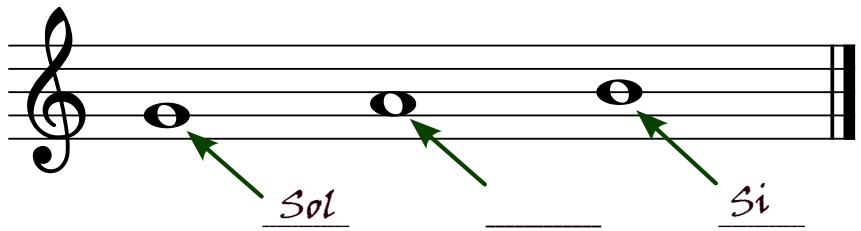

b

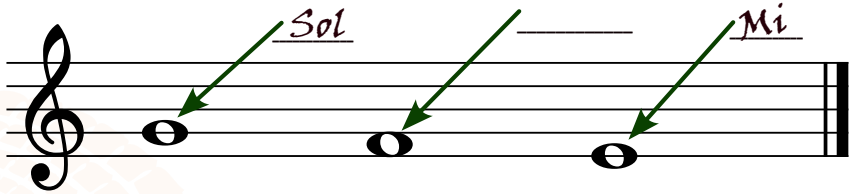

c

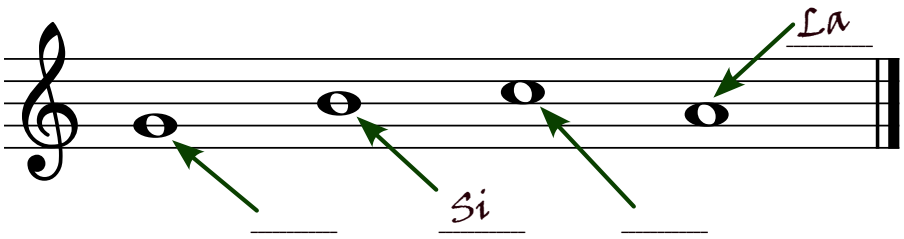

d

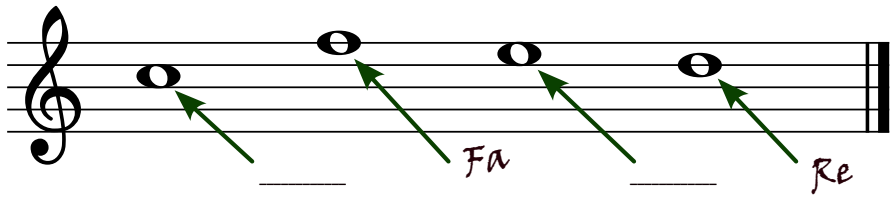

Copyright © 2024 Koilon AC
TODOS LOS DERECHOS RESERVADOS.

kids@koilon.org